算数

三角形と四角形

なまえ　　とく点　　/100

（1つ　5点）

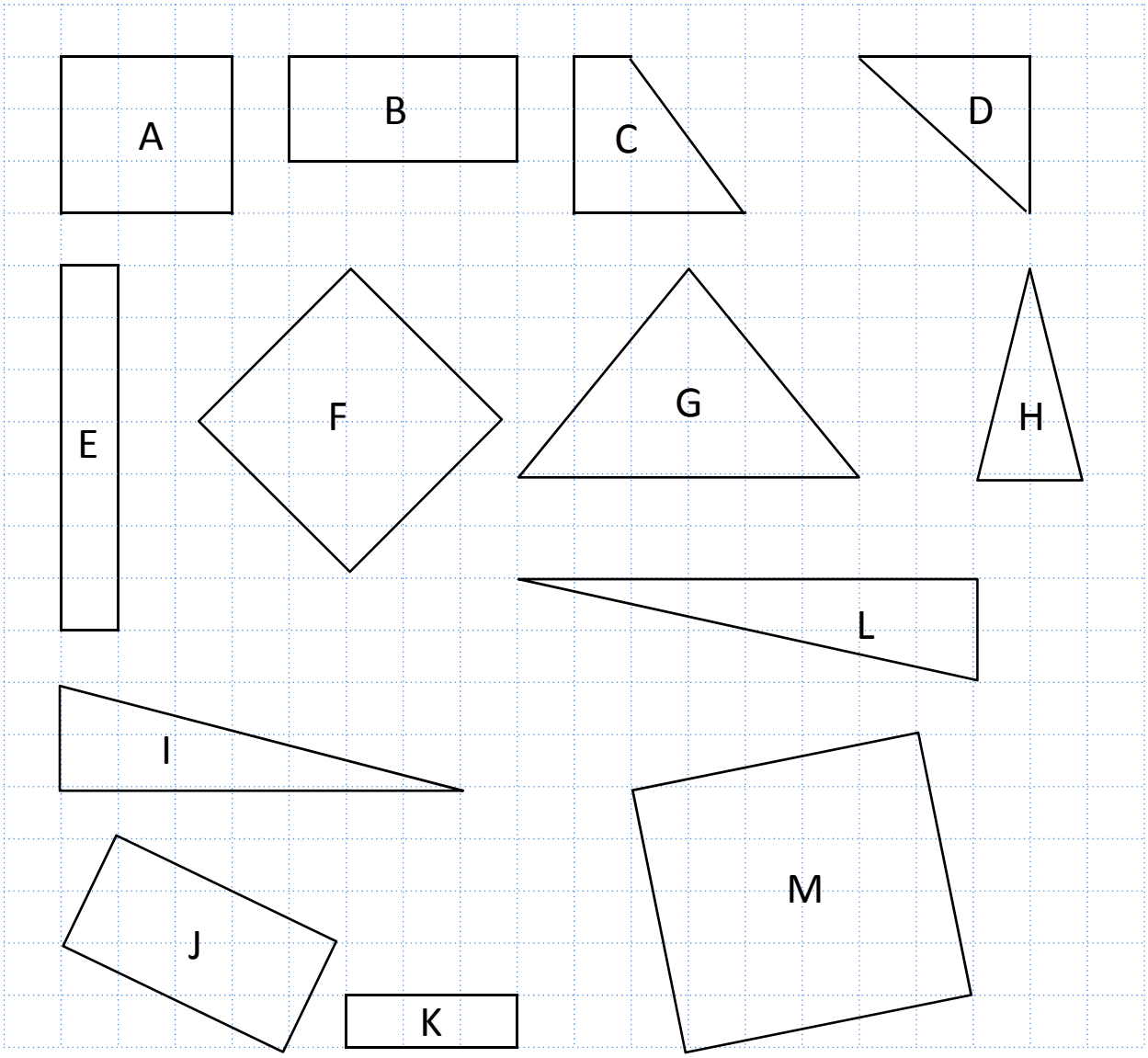

1　つぎの　図の　中から、　正方形、長方形、直角三角形を見つけましょう。

正方形 ＿＿＿＿＿＿＿＿

長方形 ＿＿＿＿＿＿＿＿

直角三角形 ＿＿＿＿＿＿＿＿

2 下の　8mmほうがんに、きめられた　長さの　長方形や
正方形を　かきましょう。

① たて　48mm、よこ　32mmの長方形

② たて　24mm、よこ　40mmの長方形

③ 4つの　へんの　長さが　それぞれ　24mm
の　正方形

④ 4つの　へんの　長さが　それぞれ　56mm
の　正方形

算数

三角形と四角形

答え

なまえ　　とく点　　/100

（1つ　5点）

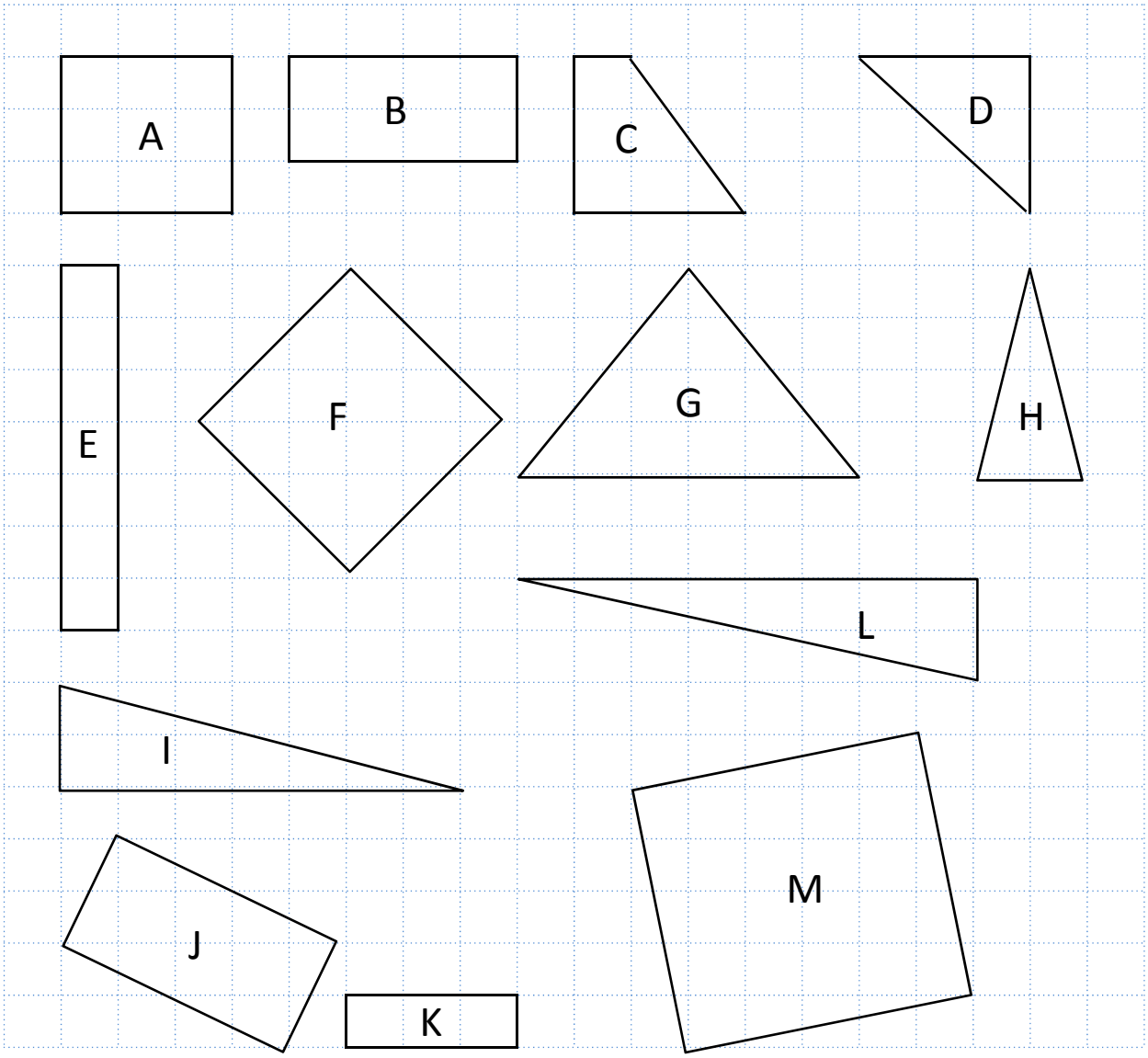

1　つぎの　図の　中から、　正方形、長方形、直角三角形を見つけましょう。

正方形　A・F・M

長方形　B・E・J・K

直角三角形　D・I・L

答え

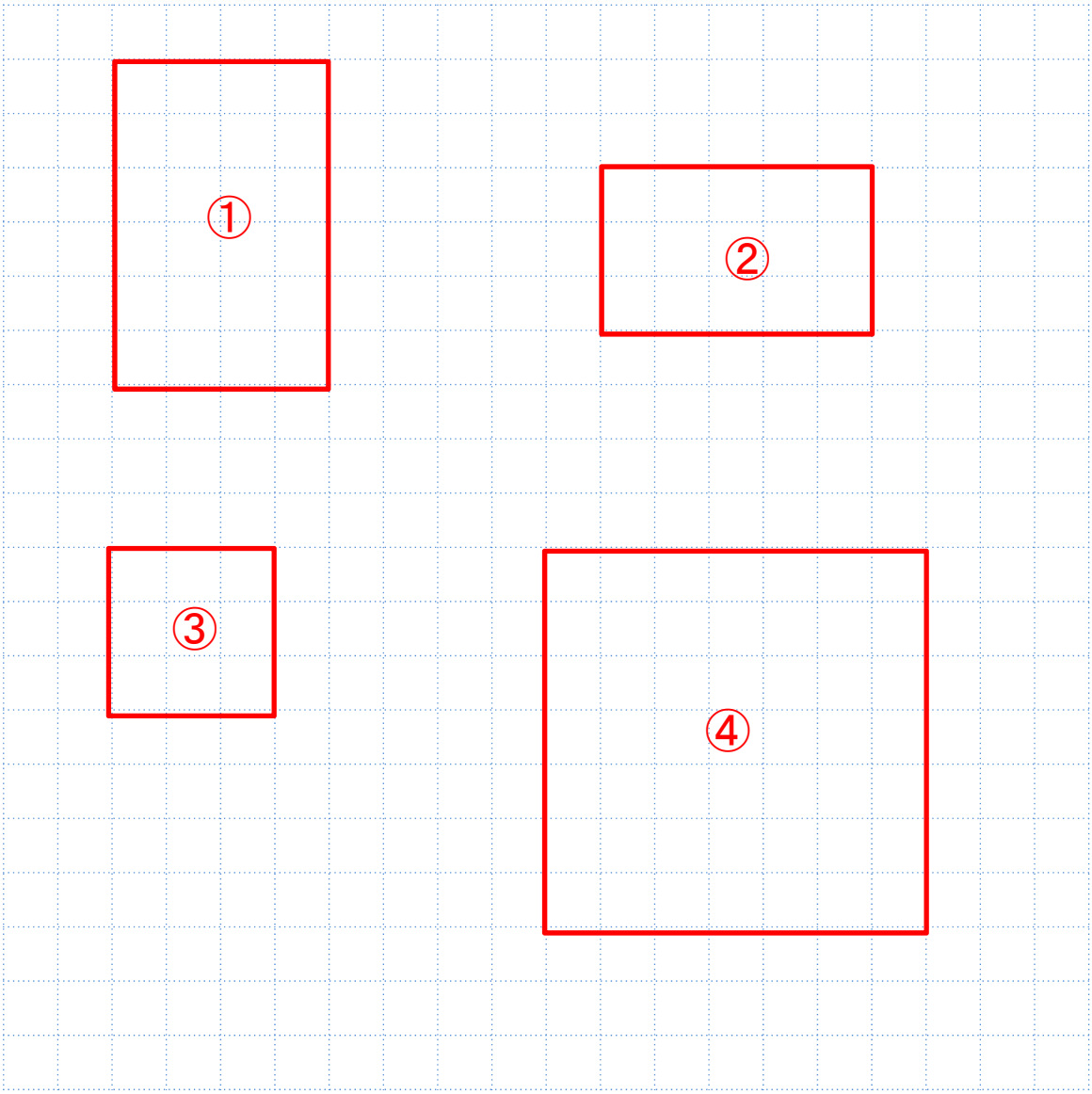

2 下の 8mmほうがんに、きめられた 長さの 長方形や正方形を かきましょう。

① たて 48mm、よこ 32mmの長方形

② たて 24mm、よこ 40mmの長方形

③ 4つの へんの 長さが それぞれ 24mmの 正方形

④ 4つの へんの 長さが それぞれ 56mmの 正方形